KV 2 Schaubild: Sprungweiten

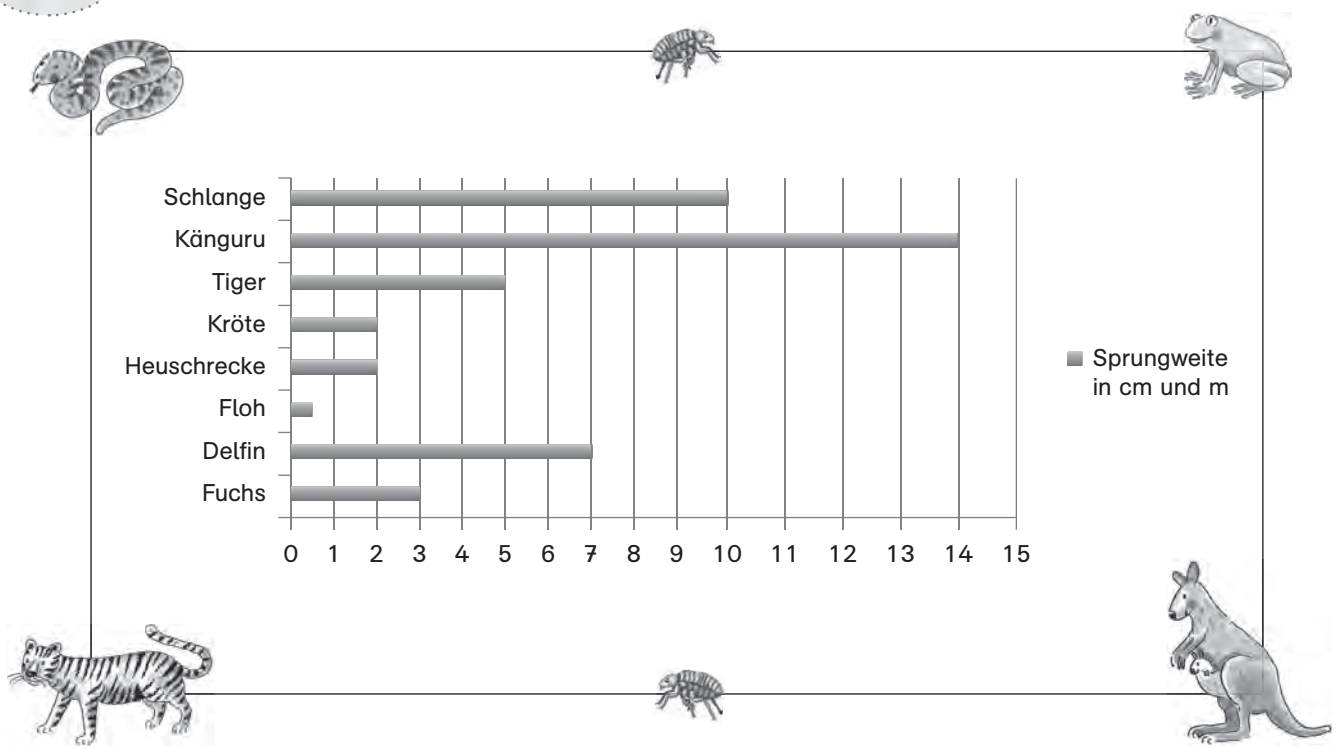

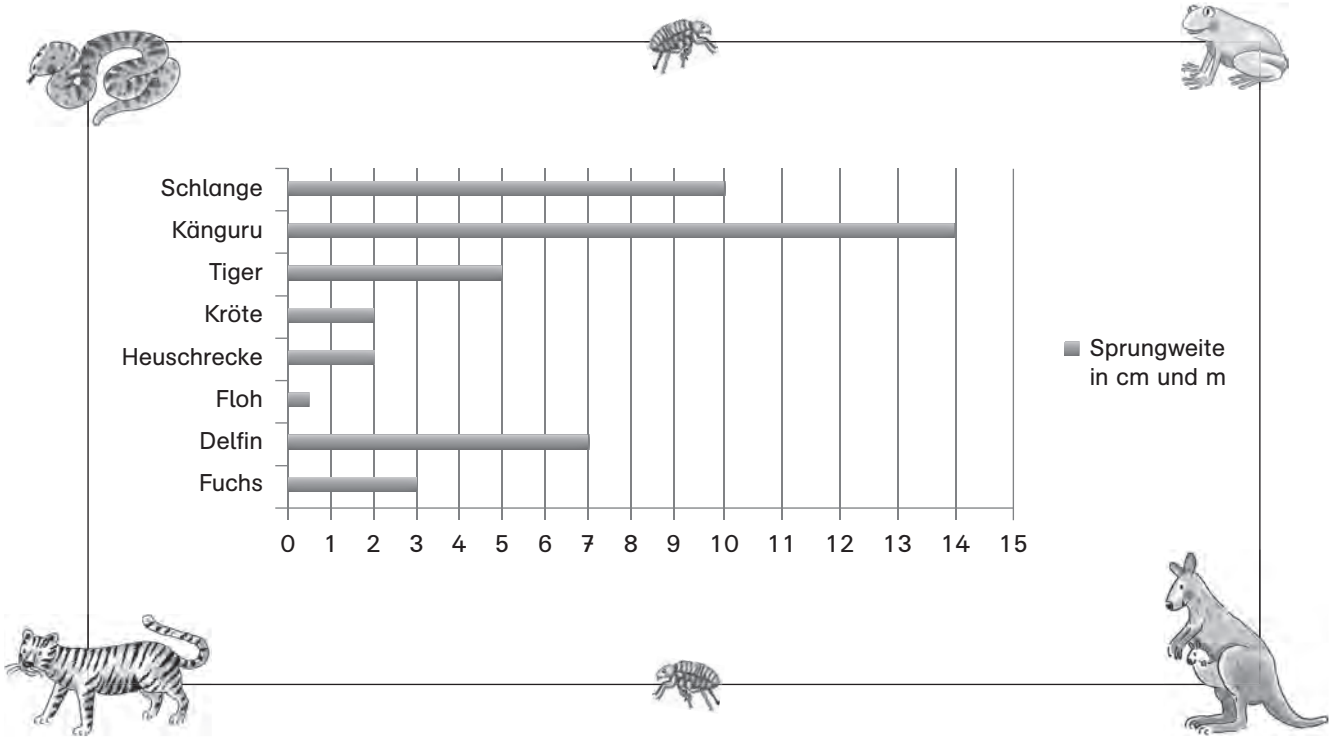

Juliane Kögel / Stephanie Wunder: Größen in der Grundschule: Längen 1–4
© Auer Verlag

Aus dem Werk 07884 "Größen in der Grundschule Längen 1-4" – Auer Verlag

KV 5 Wie groß ist die Schrift in Wirklichkeit?

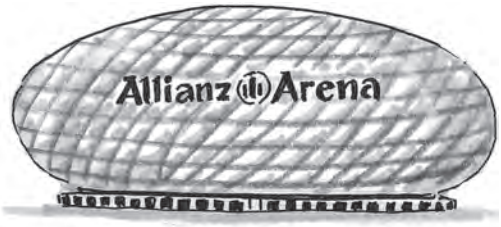

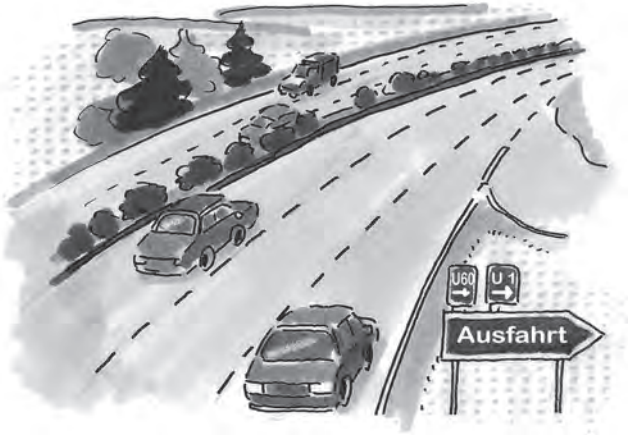

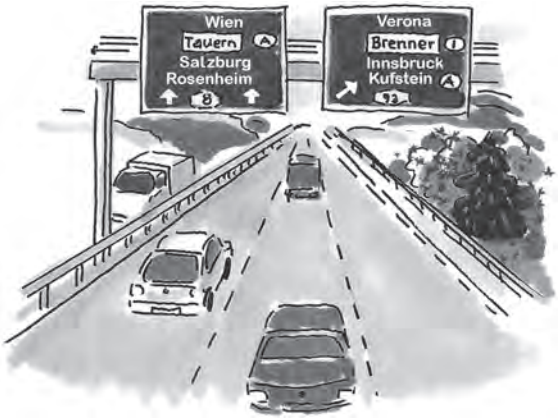

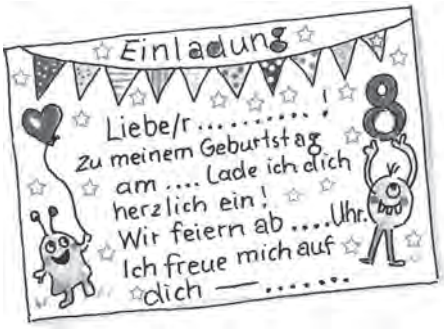

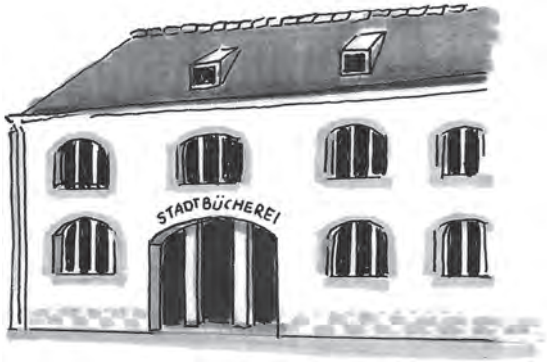

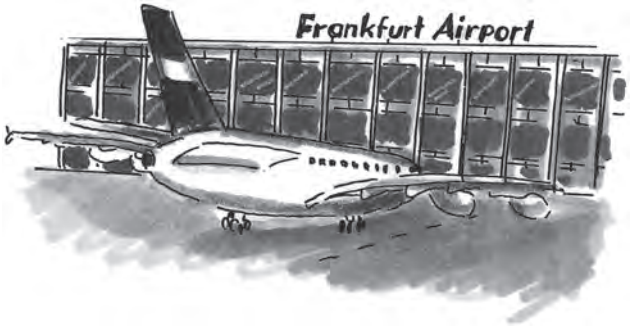

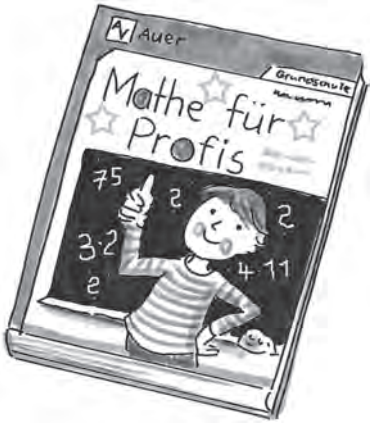

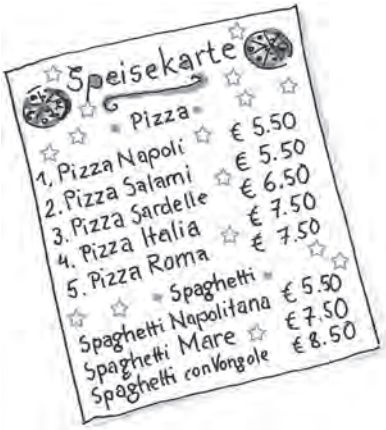

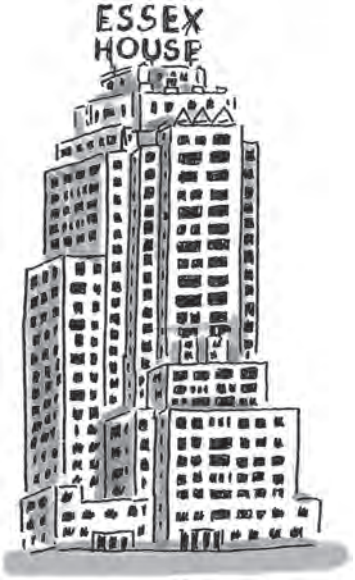

Name: _____ Datum: _____

Juliane Kögel / Stephanie Wunder: Größen in der Grundschule: Längen 1–4
© Auer Verlag

KV 4 Längen-Quartett

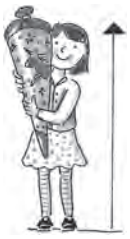

So groß ist etwa ein Schulanfänger.

100 cm

1 m

Bitte gib mir …

100 cm | 1 m | 10 dm

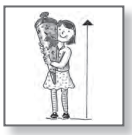

Ich hätte gerne …

1 m | 10 dm

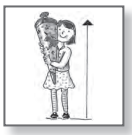

Bitte gib mir …

100 cm | 10 dm

10 dm

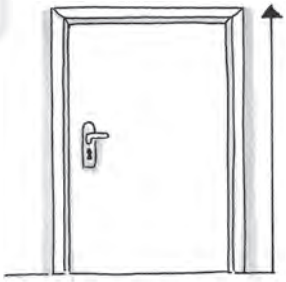

2000 mm

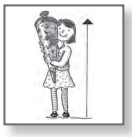

Bitte gib mir …

100 cm | 1 m

Ich hätte gerne …

200 cm | 2 m | 2000 mm

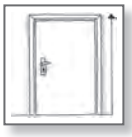

Bitte gib mir …

2 m | 200 cm

200 cm

2 m

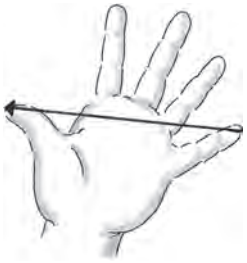

Ich hätte gerne …

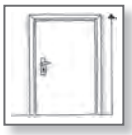

2000 mm | 2 m

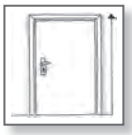

Bitte gib mir …

2000 mm | 200 cm

Bitte gib mir …

20 cm | 0,2 m | 2 dm

Juliane Kögel / Stephanie Wunder: Größen in der Grundschule: Längen 1–4
© Auer Verlag

Aus dem Werk 07884 "Größen in der Grundschule Längen 1-4" – Auer Verlag