





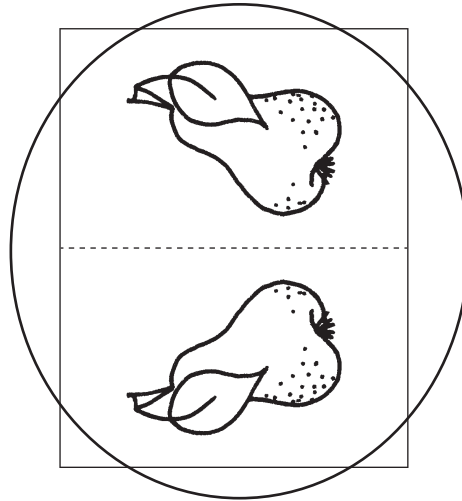
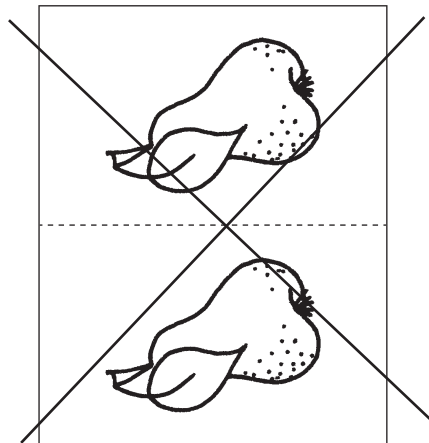
Geometrie Spiegeln

5

Du hast dich sicher schon einmal in einem Spiegel betrachtet:
Dabei hast du gesehen, dass bei deinem Spiegelbild die Seiten vertauscht sind.

Auch Bilder von Dingen und Tieren kann man spiegeln.
Stelle dir vor, du würdest zwischen zwei Birnen einen Spiegel halten.
Welche Spiegelbilder sind richtig?


Ein falsches Spiegelbild ist bereits durchgestrichen, ein richtiges eingekreist.



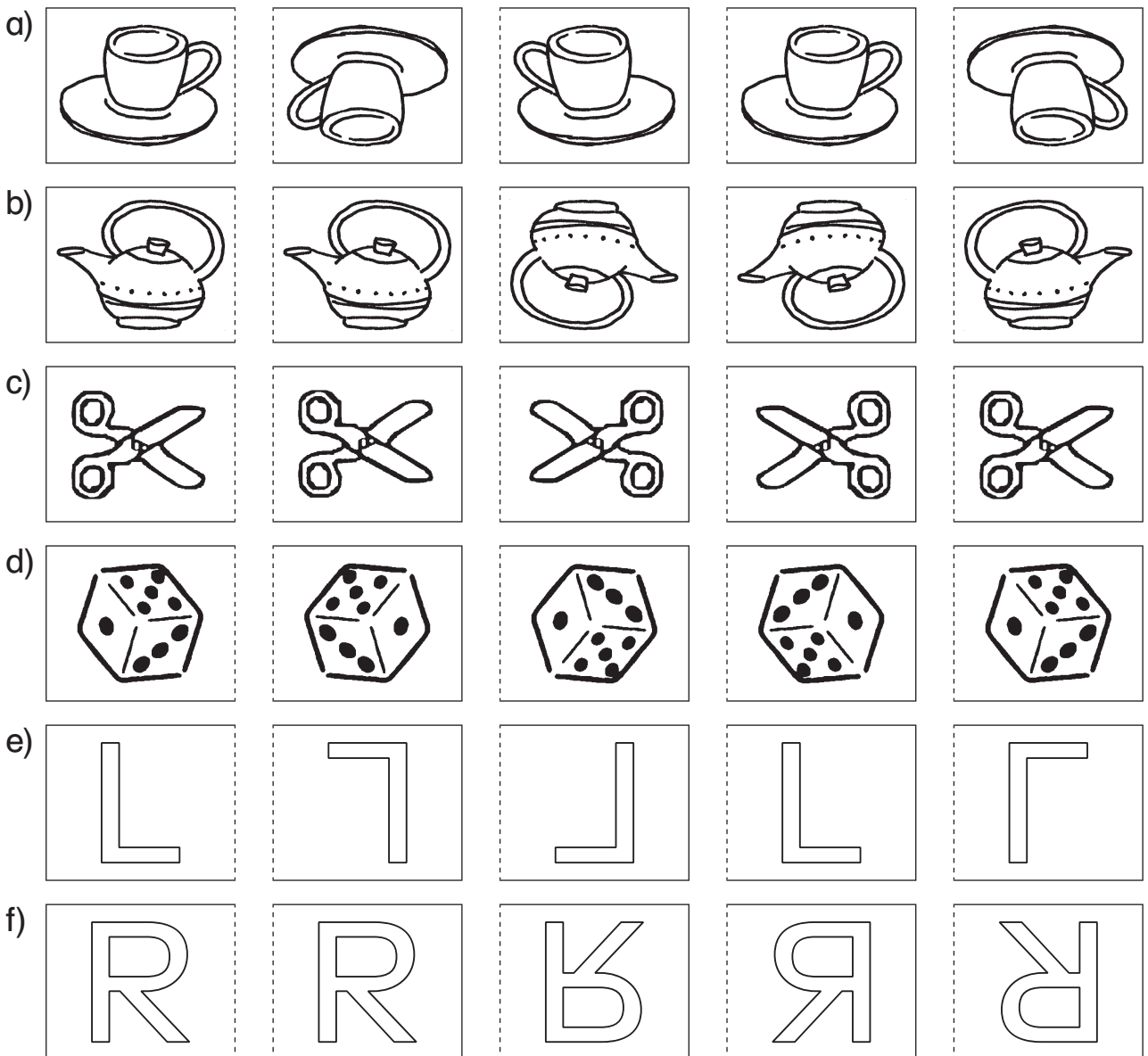
Lösung: 3. Kasten: richtig, 4. Kasten: falsch



1 Streiche falsche Spiegelbilder durch. ✕




2 Kreise das richtige Spiegelbild ein.





1 Streiche falsche Spiegelbilder durch. ✕



2 Kreise das richtige Spiegelbild ein.

