Station 8 — Malaufgaben bilden

Aufgaben

Bilde Malaufgaben!

1.

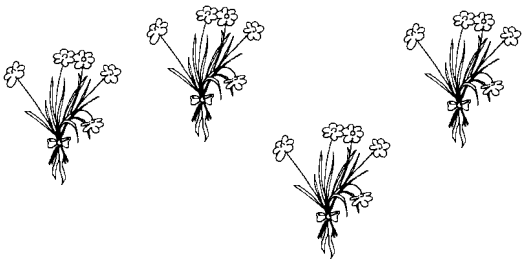

[ ] • 5 = [ ]

2.

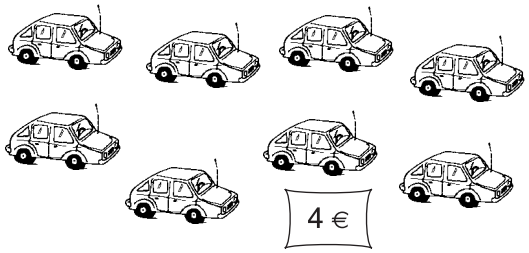

[ ] • € = €

3.

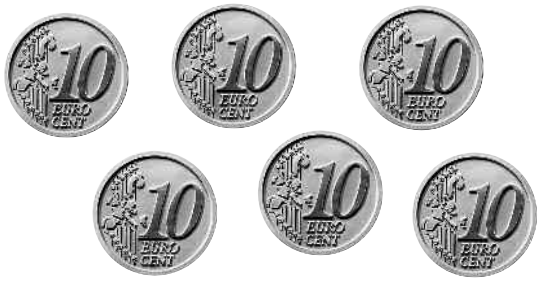

[ ] • Cent = Cent

4.

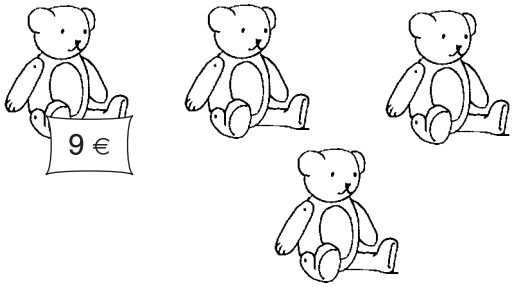

[ ] • € = €

5.

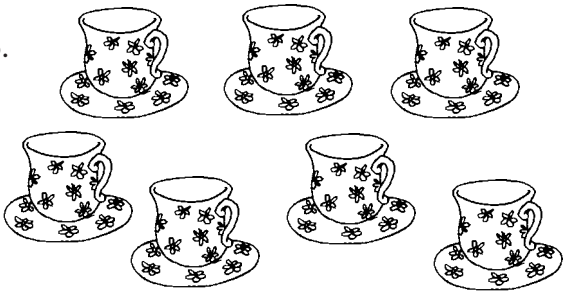

[ ] • [ ] = [ ]

6.

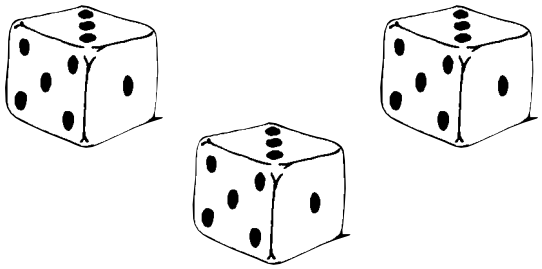

[ ] • [ ] = [ ]

7.

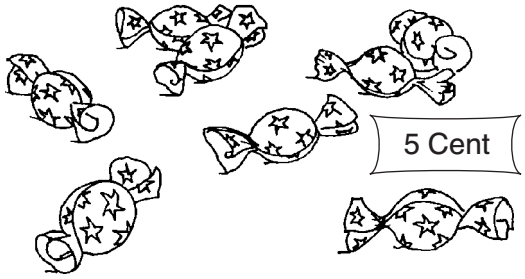

[ ] • Cent = Cent

8.

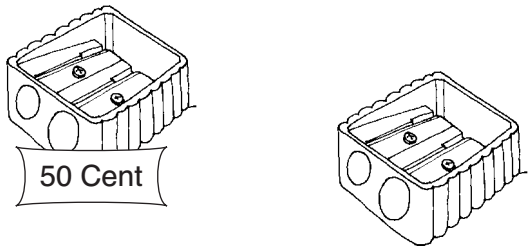

[ ] • Cent = Euro

Marco Bettner/Erik Dinges: Mathe an Stationen (Klasse 2)
© Auer Verlag GmbH, Donauwörth

Station 4 — Figuren erkennen

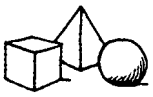

Aufgaben

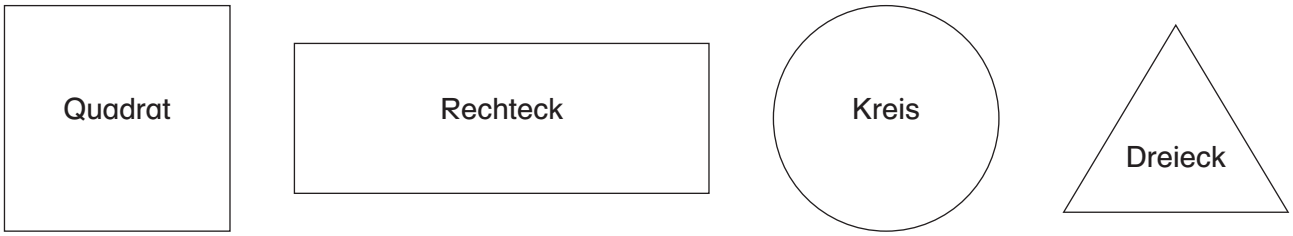

1.

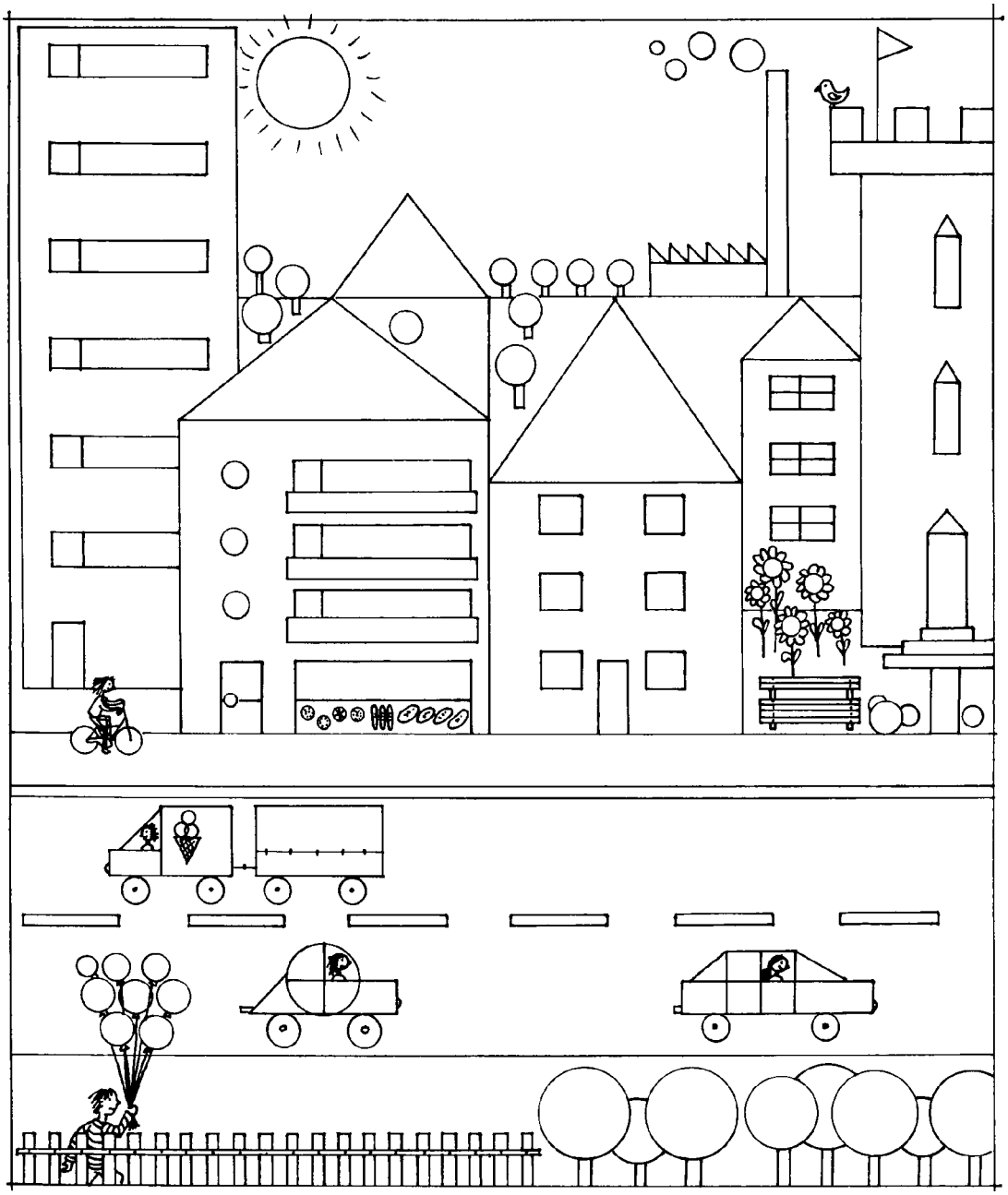

Male Quadrate grün, Rechtecke blau, Kreise gelb und Dreiecke rot an.

2. Wie viele Figuren hast du gefunden? Schreibe die Anzahl auf.

Quadrate: _____ Rechtecke: _____ Kreise: _____ Dreiecke: _____

Marco Bettner/Erik Dinges: Mathe an Stationen (Klasse 2)
© Auer Verlag GmbH, Donauwörth

Station 3 — Einrichten eines Aquariums

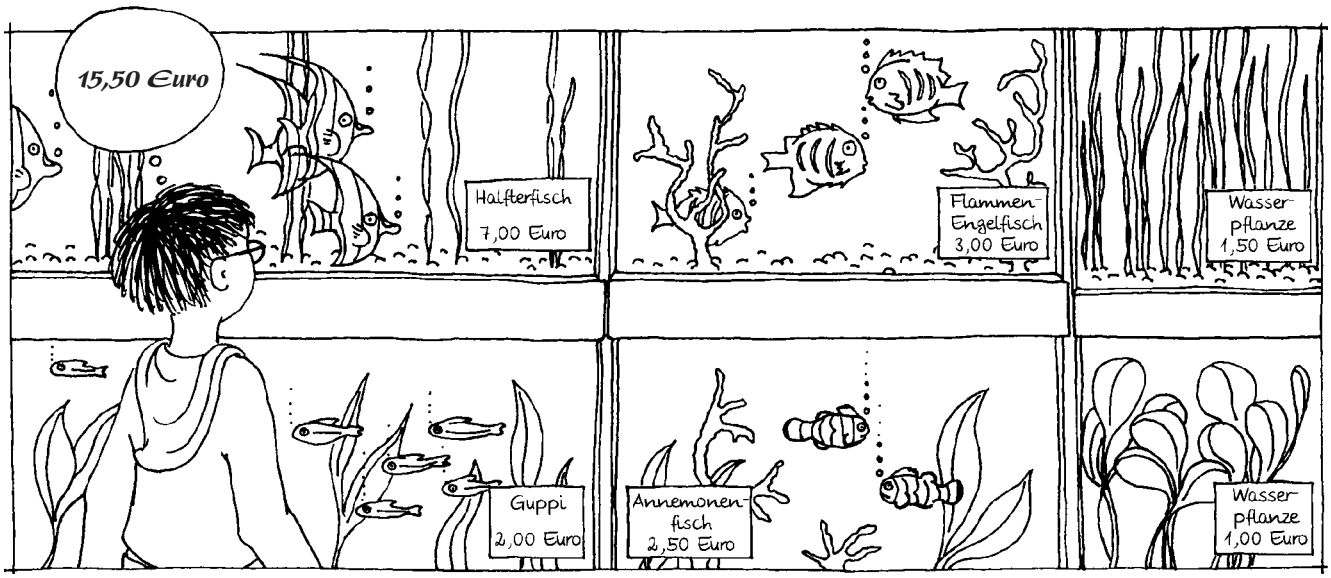

Aufgaben

1. Wie viel Geld hat Max dabei? _____ Euro

2. Max möchte einen Halfterfisch kaufen. Wie viel Euro kostet er? _____ Euro

3. Max möchte außerdem noch zwei Annemonenfische kaufen. Diese kosten _____ Euro.

4. Rechne aus, wie viel Geld Max jetzt noch übrig hat?

   _____ Euro

5. Sein Vater schenkt ihm noch 2 Euro. Wie viele Wasserpflanzen kann er noch mitnehmen?

   _____ Wasserpflanzen

Marco Bettner/Erik Dinges: Mathe an Stationen (Klasse 2)
© Auer Verlag GmbH, Donauwörth